Reglas

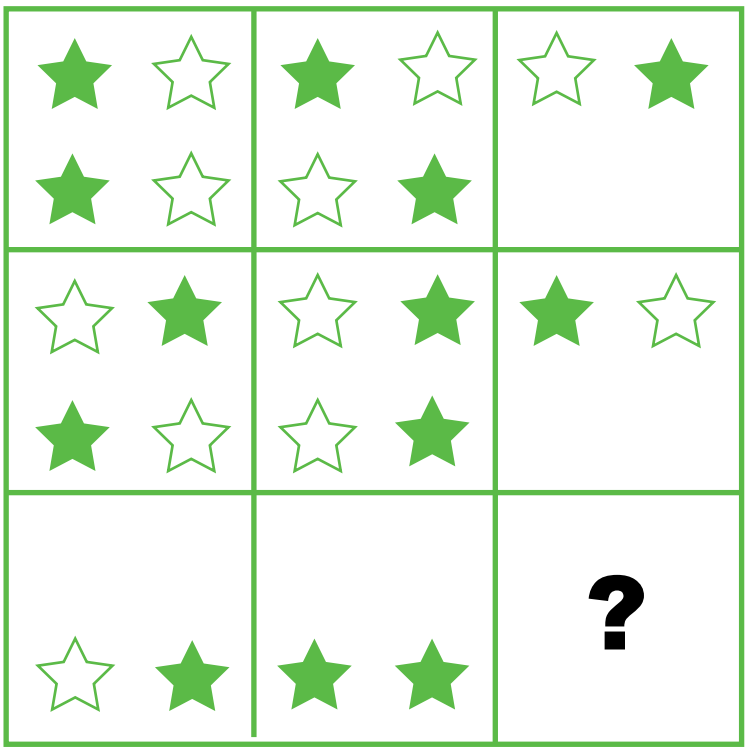

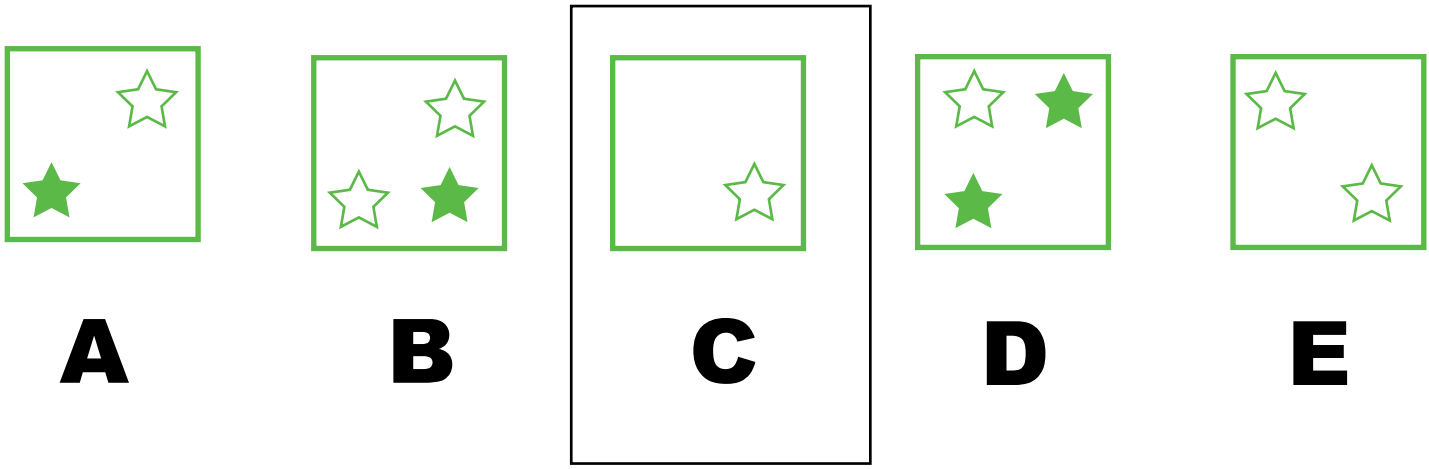

¿Qué número configura la siguiente secuencia?

© Copyright Catalina Hoffmann 2020